Prueba 13

Dinero

Cuenta el dinero que hay en los monederos.
¿Qué puedes comprar con cada uno de ellos?
Después, une con líneas de colores.

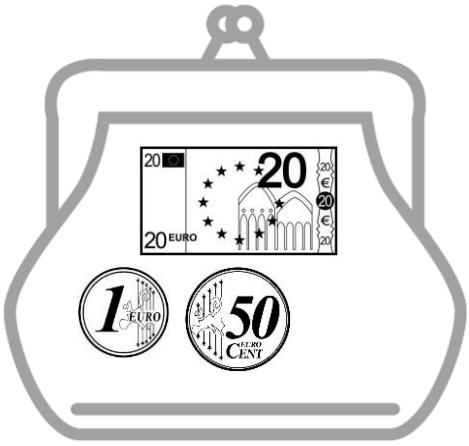

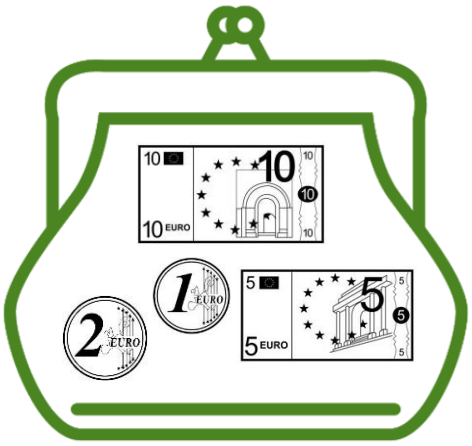

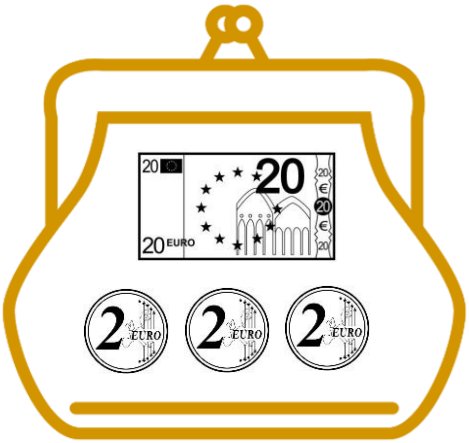

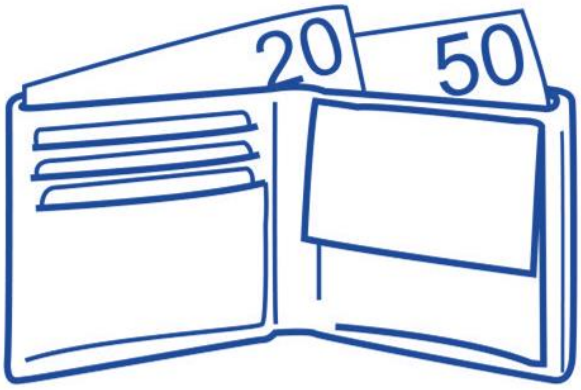

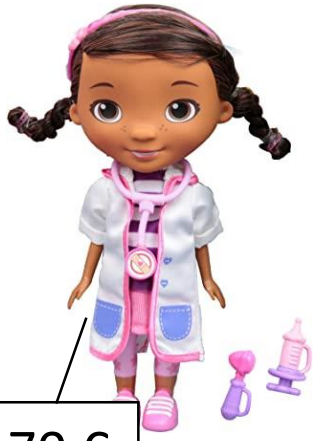

70 €

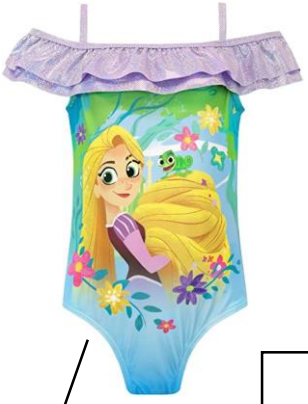

26 €

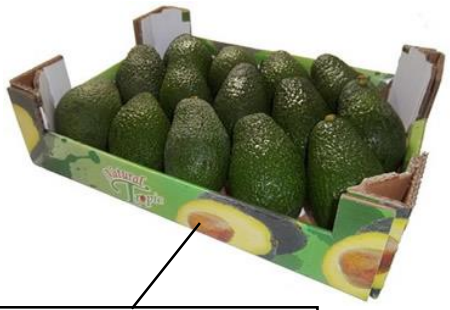

21€ y 50 cent

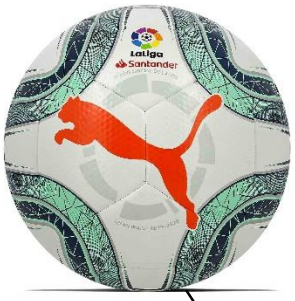

18 €

www.unaprofe.com